www.talamidi.com تم تحميل هذا الملف من موقع تلاميذي



## Corrigé de l'exercice 1

Voici un tableau regroupant les notes d'une classe lors d'un contrôle :

| **Notes** | **0** | **1** | **2** | **3** | **4** | **5** | **6** | **7** | **8** | **9** | **10** | **11** | **12** | **13** | **14** | **15** | **16** | **17** | **18** | **19** | **20** |
|---|---|---|---|---|---|---|---|---|---|---|---|---|---|---|---|---|---|---|---|---|---|
| **Effectifs** | 0 | 0 | 1 | 2 | 1 | 2 | 1 | 1 | 2 | 3 | 2 | 1 | 1 | 2 | 2 | 0 | 1 | 6 | 2 | 0 | 1 |

**►1.** Compléter le tableau ci-dessous afin de regrouper les notes par classes et effectuer le calcul des fréquences arrondies au centième :

Chaque effectif se complète en comptant le nombre d'apparition de chaque note dans le tableau de l'énoncé. Le nombre de notes du contrôle, qui est aussi le nombre d'élèves, est donc de 31.

Pour le calcul des fréquences, on multiplie l'effectif par 100, et on divise par le nombre total de notes, puis il ne faut pas oublier d'arrondir au centième.

Par exemple pour la fréquence des notes dans la première classe : $\dfrac{3 \times 100}{31} \approx 9,68$.

| **Classes de notes** | $0 \leq n < 4$ | $4 \leq n < 8$ | $8 \leq n < 12$ | $12 \leq n < 16$ | $16 \leq n \leq 20$ | **Total** |
|---|---|---|---|---|---|---|
| **Effectifs** | 3 | 5 | 8 | 5 | 10 | **31** |
| **Fréquences ( % )** | 9,68 | 16,13 | 25,81 | 16,13 | 32,26 | **100** |

**►2.** Combien d'élèves ont une note strictement inférieure à 12 ? Supérieure ou égale à 8 ?

D'après le tableau rempli précédemment, le nombre d'élèves ayant une note strictement inférieure à 12 sont tous les élèves comptés dans les classes situées à gauche de 12. En effectuant le total des élèves de ces classes, on obtient : $3 + 5 + 8 = 16$ élèves.

La réponse à la seconde question se fait de même en comptant tous les effectifs des élèves se situant à droite de 8.

Le résultat est donc : $8 + 5 + 10 = 23$ élèves.

## Corrigé de l'exercice 2

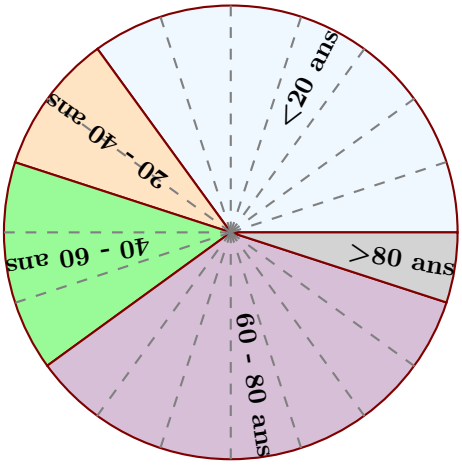


Le diagramme circulaire ci-dessus représente les différentes fréquences des classes d'âges dans une certaine région.

**►1.** Calculer les fréquences de chaque classe d'âges.

Le diagramme circulaire est partagé en 20 parts symbolisées par des lignes grises en pointillés.

On en déduit que chacune de ces parts représente $\dfrac{100}{20} = 5\%$, puis en comptant le nombre de parts dans chaque classe, on obtient le tableau suivant :

www.talamidi.com تم تحميل هذا الملف من موقع تلاميذي



| **Classes d'âges** | $0 \leq n \leq 20$ | $20 \leq n \leq 40$ | $40 \leq n \leq 60$ | $60 \leq n \leq 80$ | $80 \geq n$ | **Total** |
|---|---|---|---|---|---|---|
| **Fréquences ( % )** | 35 | 10 | 15 | 35 | 5 | **100** |

►**2.** Sachant que la population étudiée est composée de 23680 personnes, calculer les effectifs de chaque classe d'âges.

Sachant que la classe des moins de vingt ans est composée de 35 % de 23680 personnes, on peut calculer l'effectif concerné :

$\dfrac{35 \times 23680}{100} = 8288.$

Avec le même type de calcul, on obtient les effectifs des autres classes, résumés dans le tableau ci-dessous :

| **Classes d'âges** | $0 \leq n \leq 20$ | $20 \leq n \leq 40$ | $40 \leq n \leq 60$ | $60 \leq n \leq 80$ | $80 \geq n$ | **Total** |
|---|---|---|---|---|---|---|
| **Effectifs** | 8 288 | 2 368 | 3 552 | 8 288 | 1 184 | **23680** |
| **Fréquences ( % )** | 35 | 10 | 15 | 35 | 5 | **100** |

## Corrigé de l'exercice 3

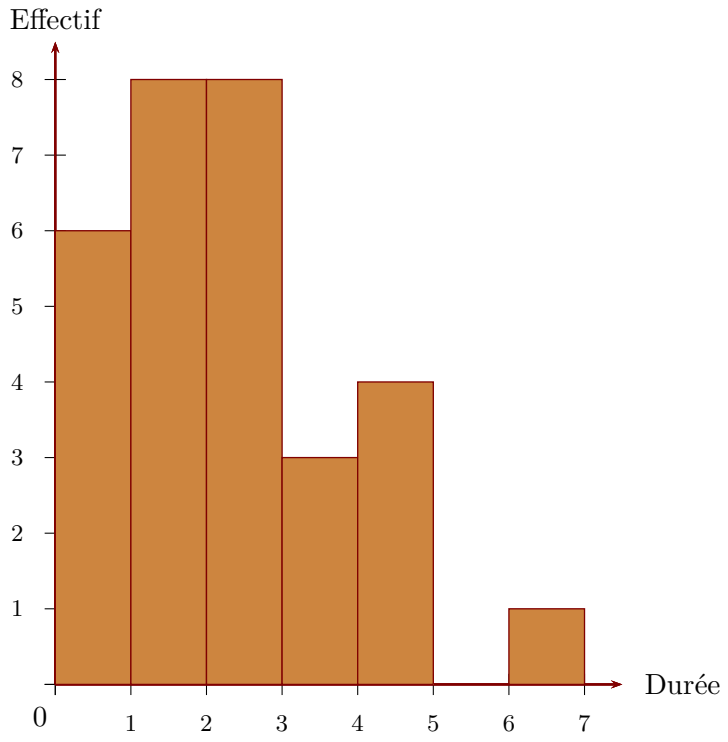

►**1.** On a demandé aux élèves d'une classe de cinquième combien de temps par semaine était consacré à leur sport favori.

| Durée t (en h) | $0 \leq t < 1$ | $1 \leq t < 2$ | $2 \leq t < 3$ | $3 \leq t < 4$ | $4 \leq t < 5$ | $5 \leq t < 6$ | $6 \leq t < 7$ |
|---|---|---|---|---|---|---|---|
| Effectif | 6 | 8 | 8 | 3 | 4 | 0 | 1 |

À partir de ce tableau, construire un histogramme pour représenter ces données.

Sur l'axe horizontal, on représente les durées en heures et, sur l'axe vertical, on représente les effectifs.

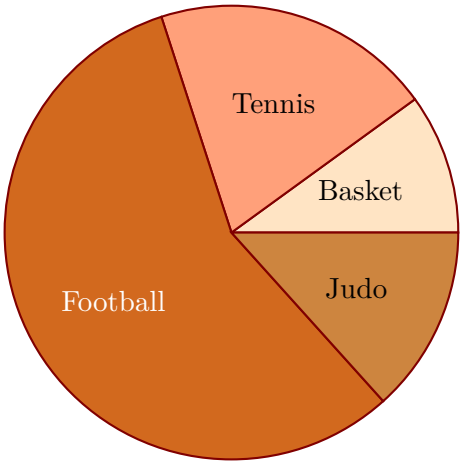

►**2.** On a demandé aux élèves quel était leur sport préféré. 3 élèves préfèrent le basket-ball, 6 le tennis, 17 le football et 4 le judo. Construire un diagramme circulaire représentant cette répartition.

L'effectif total est égal à $3+6+17+4 = 30$. La mesure d'angle d'un secteur circulaire est proportionnelle à l'effectif du sport qu'il représente. Le coefficient de proportionnalité est égal au quotient de l'effectif total par 360 ° c'est à dire $360 \div 30 = 12$.

www.talamidi.com تم تحميل هذا الملف من موقع تلاميذي



| Sport favori | Basket-ball | Tennis | Football | Judo | Total |
|---|---|---|---|---|---|
| Effectif | 3 | 6 | 17 | 4 | 30 |
| Mesure (en degré) | **36** | **72** | **204** | **48** | 360 |

$\times 12$

En utilisant les mesures d'angles obtenues dans le tableau de proportionnalité, on trace le diagramme circulaire.

## Corrigé de l'exercice 4

►**1.** Les données du vote du délégué de classe ont été malheureusement partiellement perdues, mais on a réussi à regrouper les informations du tableau ci-dessous ( sachant que chaque élève a voté ) :

| **Elève** | **Patrick** | **Thomas** | **Vincent** | **Muriel** |
|---|---|---|---|---|
| **Effectifs** | | | 1 | 7 |
| **Fréquences ( % )** | 12 | | | |

Sachant qu'il y a 25 élèves dans la classe, compléter alors le tableau ci-dessus.

Comme il y a 25 élèves dans la classe, ce qui représente 100 % des votes, il faut diviser la fréquence connue pour trouver l'effectif d'élèves ayant voté pour Patrick et on trouve : $\frac{12}{4} = 3$ élève(s) pour Patrick.

Ensuite, pour trouver l'effectif d'élèves ayant voté pour Thomas, il suffit de soustraire à 25 les effectifs connus :

$25 - 7 - 1 - 3 = 14$ élève(s) pour Thomas.

Enfin, pour le calcul des fréquences manquantes, il faut multiplier chaque effectif par 4, ce qui fourni le tableau ci-dessous.

| **Elève** | **Patrick** | **Thomas** | **Vincent** | **Muriel** | **Total** |
|---|---|---|---|---|---|
| **Effectifs** | 3 | 14 | 1 | 7 | **25** |
| **Fréquences ( % )** | 12 | 56 | 4 | 28 | **100** |

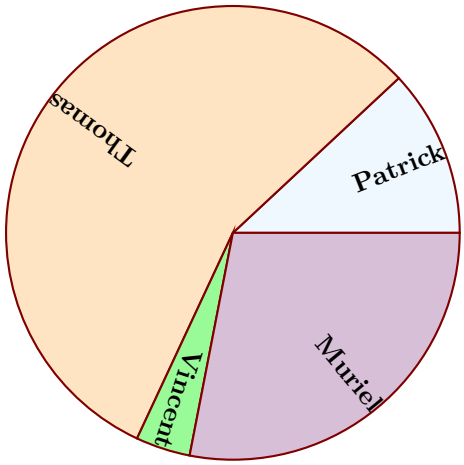

►**2.** Représenter la répartition des votes dans un diagramme circulaire de rayon 3 cm.

Comme il y a 360° dans un cercle pour représenter 100%, il faut multiplier chaque fréquence par 3,6 pour connaître son angle ( arrondi au degré ) de représentation dans le diagramme :

www.talamidi.com تم تحميل هذا الملف من موقع تلاميذي



| Elève | Patrick | Thomas | Vincent | Muriel | Total |
|---|---|---|---|---|---|
| **Fréquences ( % )** | 12 | 56 | 4 | 28 | **100** |
| **Angle ( Degrés )** | 43 | 202 | 14 | 101 | **360** |